Partner _____

Bearbeiten Sie Ihre Aufgaben aus dem GeoGebra-Buch hier schriftlich.

cc-by-4.0 | tabletBW • 2BFS • Baden-Württemberg

ZSL Zentrum für Schulqualität und Lehrerbildung Baden-Württemberg

cc-by-4.0 | tabletBW • 2BFS • Baden-Württemberg

Zusammenfassung: Gegenseitige Lage von Parabeln

Parabelgleichungen gleichsetzen:

Umformung zur allgemeinen quadratischen Gleichung: 0 =

Lösung bestimmen mit: $x_{1,2}$ =

Die Anzahl der Lösungen hängt von der Diskriminante ab:

$D = b^2 - 4ac$

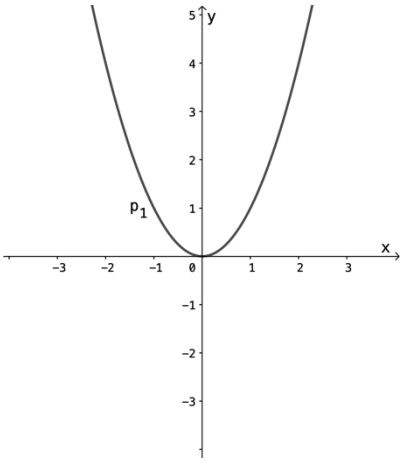

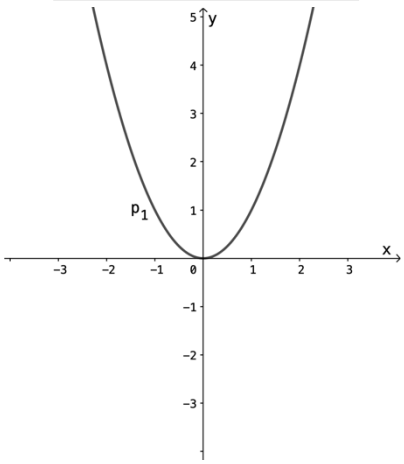

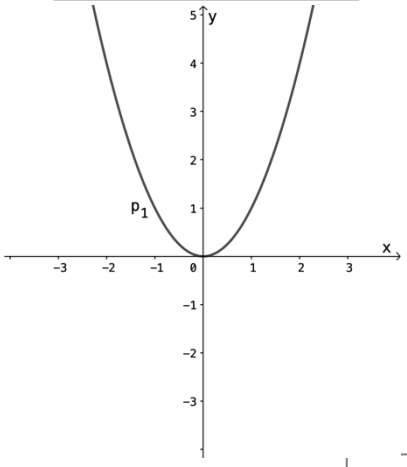

$D > 0$	$D = 0$	$D < 0$
_____ Lösungen,	_____ Lösung,	_____ Lösungen,
p_1 und p_2 _____	p_1 und p_2 _____	p_1 und p_2 _____
_____	_____	_____
_____	_____	_____

cc-by-4.0 | tabletBW • 2BFS • Baden-Württemberg

Beispiel: Gleichsetzen führt auf eine lineare Gleichung

Führen Sie hier die Rechnung aus dem GeoGebra-Buch durch.

Die Parabeln p und f haben einen gemeinsamen Schnittpunkt.

Lösungsbuchstabe:

cc-by-4.0 | tabletBW • 2BFS • Baden-Württemberg